Nome _____

Atlas
www.edatlas.it

ANCORA ADDIZIONI

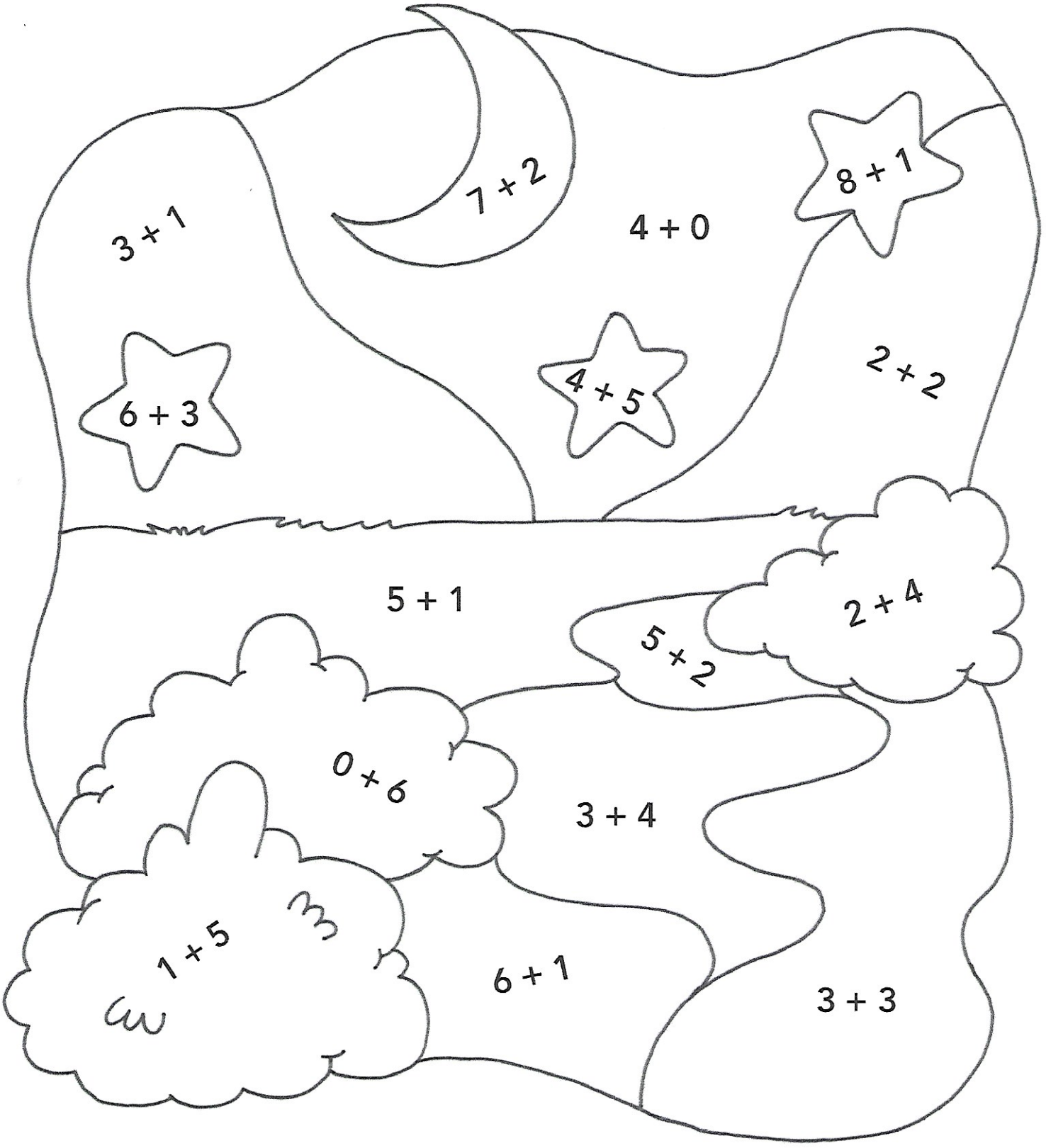

Colora di blu le addizioni che danno come risultato 4; di giallo quelle che danno come risultato 9; di verde quelle che danno come risultato 6; di grigio quelle che danno come risultato 7.

Nome _____

Atlas
www.edatlas.it

LE MAPPE

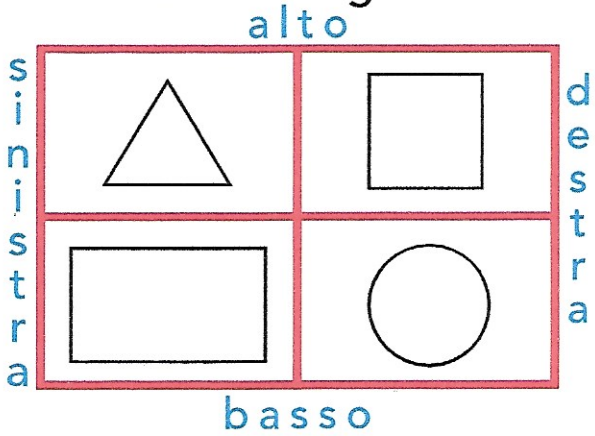

Osserva le figure dentro le caselle, poi completa le frasi.

In alto a sinistra c'è un _____

In alto a destra c'è un _____

In basso a sinistra c'è un _____

In basso a destra c'è un _____

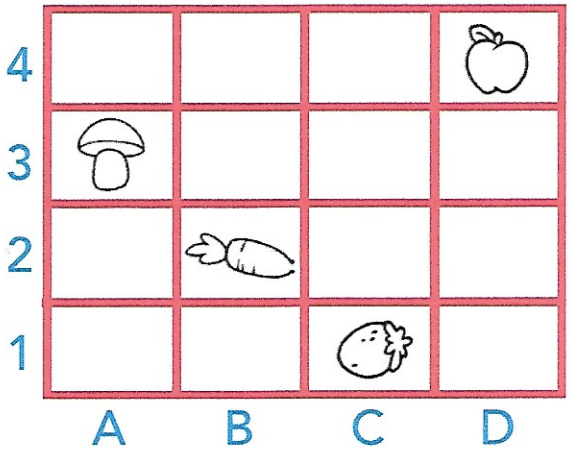

Scrivi la posizione degli oggetti indicati.

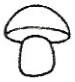 (A, 3)

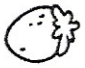 (....., ...)

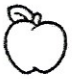 (....., ...)

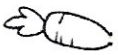 (....., ...)

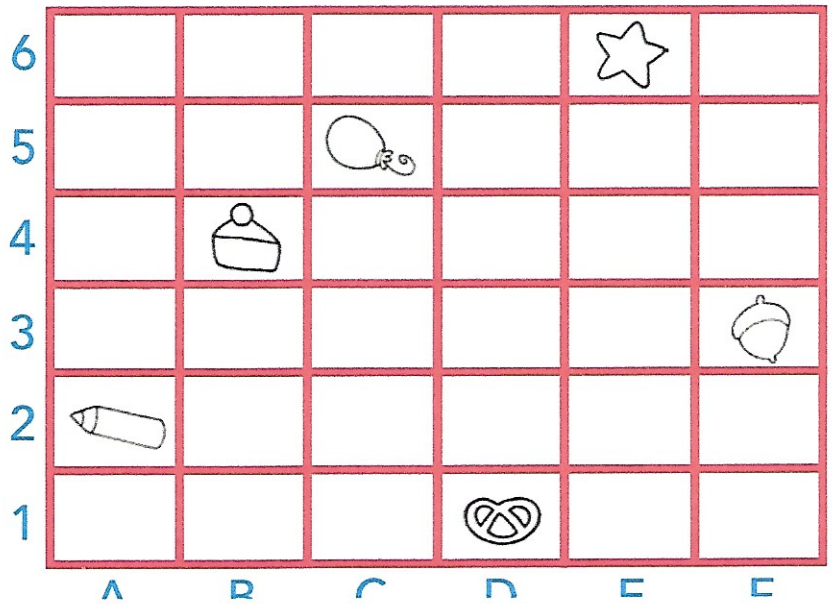

Scrivi la posizione degli oggetti indicati.

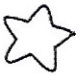 (....., ...)

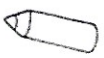 (....., ...)

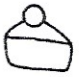 (....., ...)

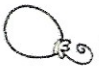 (....., ...)

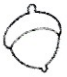 (....., ...)

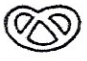 (....., ...)

COMPLETA:

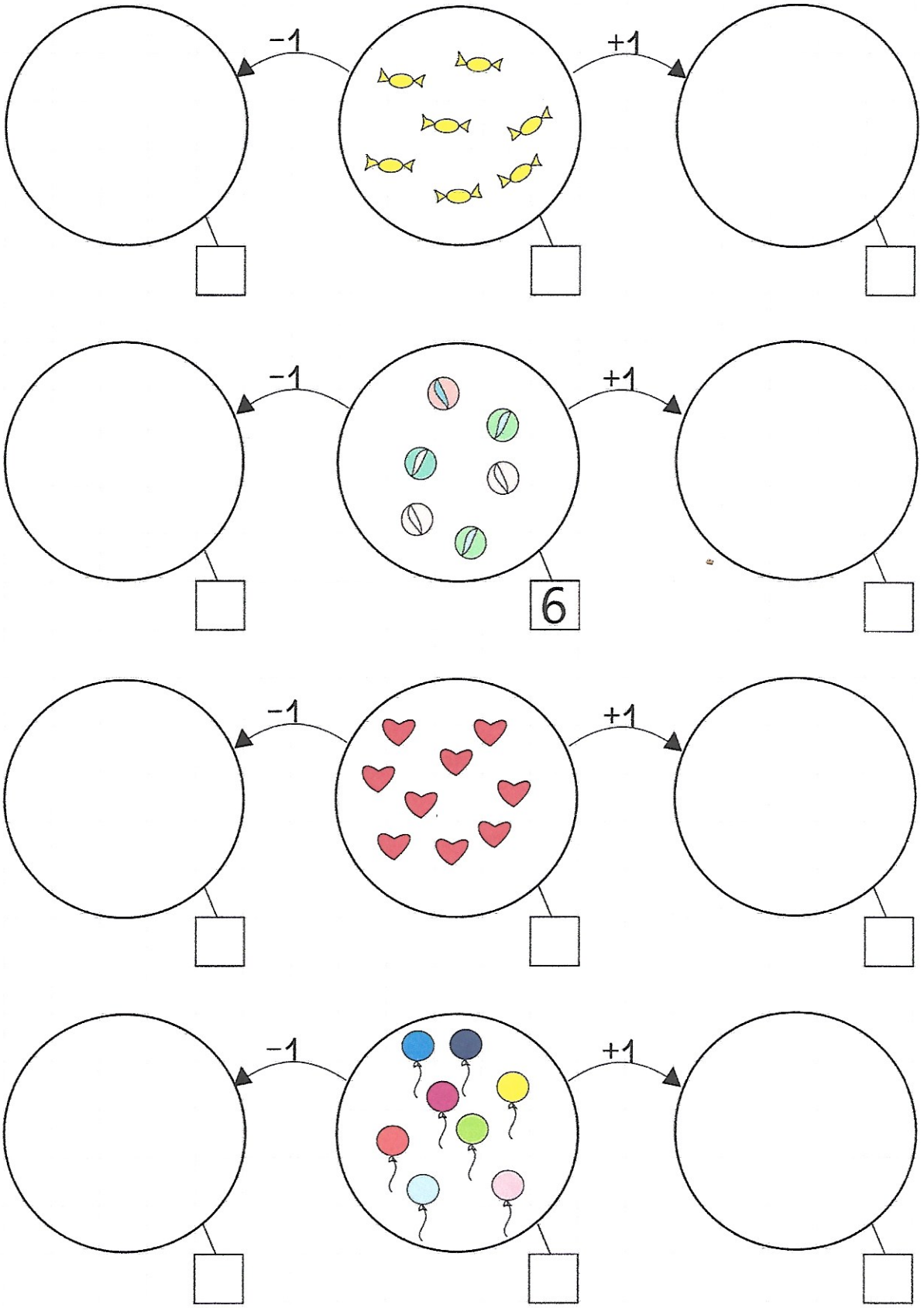

scaricato da www.risorsedidattiche.net