ATTENZIONE ALLE PAROLE

1 COLORA:

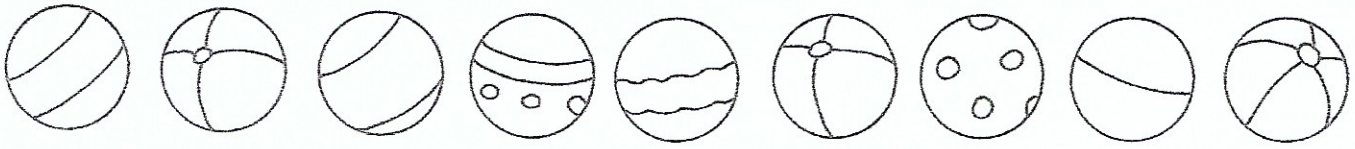

- LA PALLINA NUMERO **5**.

- **5** OMBRELLINI.

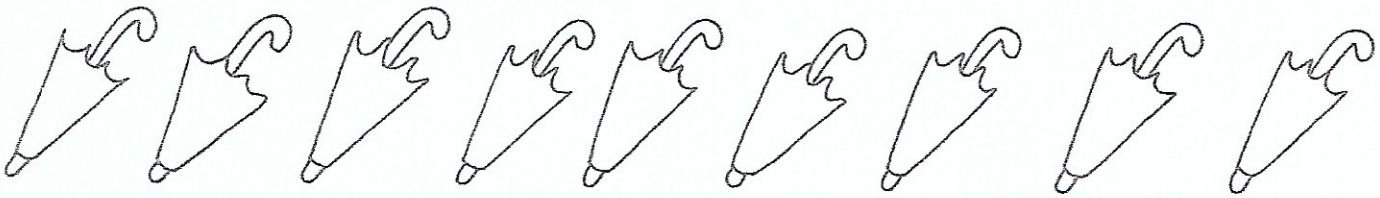

- LA **NONA** CASETTA.

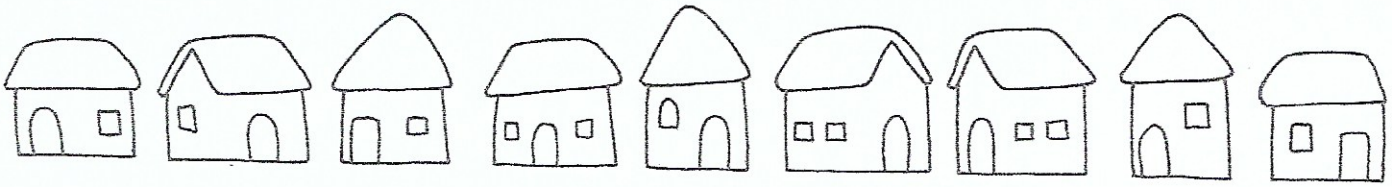

- **7** CIAMBELLE.

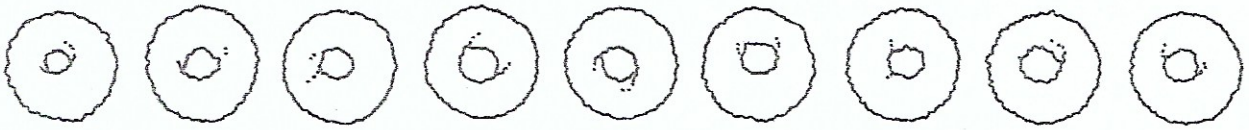

- IL PESCIOLINO NUMERO **8**.

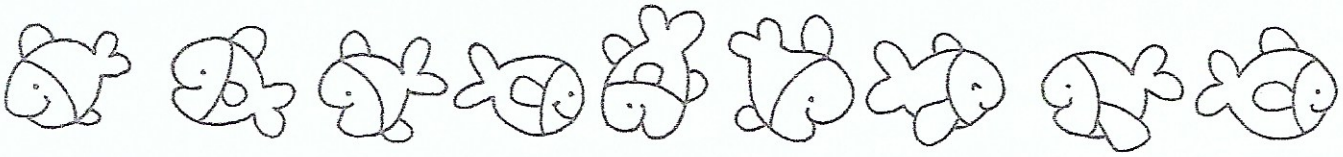

- LA **TERZA** FRAGOLINA.

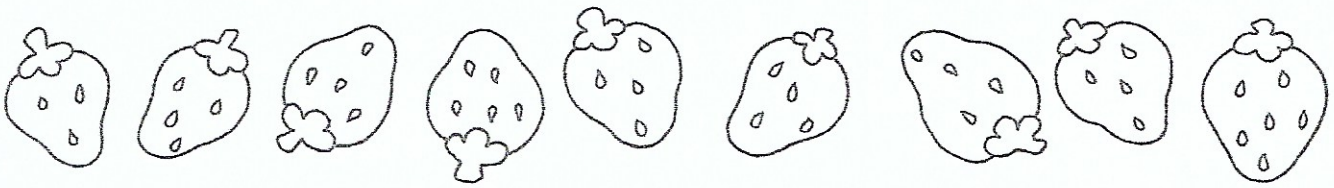

Obiettivo specifico Usare il numero per contare, confrontare e ordinare raggruppamenti di oggetti.
Obiettivo formativo Distinguere tra valore cardinale e valore ordinale.

MACEDONIA DI FRUTTA

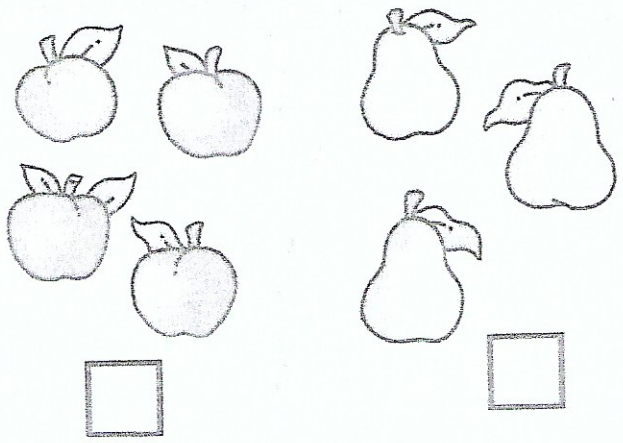

SCRIVI I NUMERI NEI CARTELLINI, POI RISPONDI E COMPLETA.

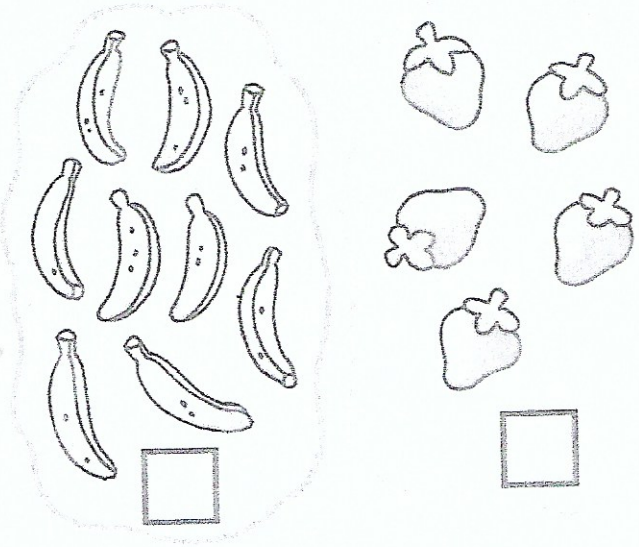

1 QUANTE SONO LE ? .....

QUANTE SONO LE ? .....

SONO DI PIÙ LE ....., QUINDI 4 È MAGGIORE DI .....

SONO DI MENO LE ....., QUINDI 3 È MINORE DI .....

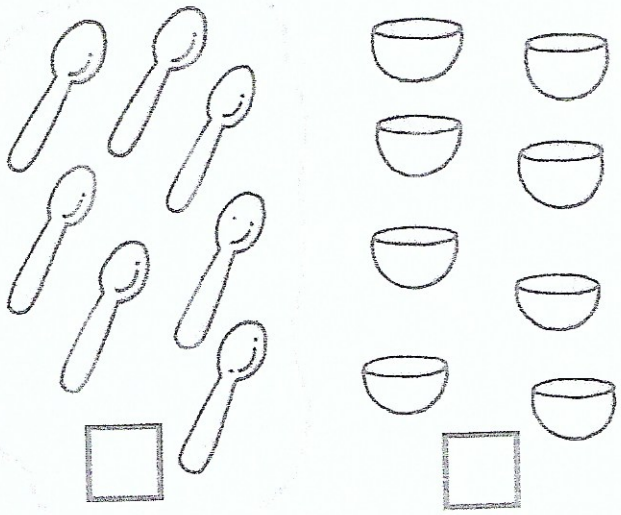

2 QUANTE SONO LE ? .....

QUANTE SONO LE ? .....

SONO DI PIÙ LE ....., QUINDI 9 È MAGGIORE DI .....

SONO DI MENO LE ....., QUINDI 5 È MINORE DI .....

3 QUANTI SONO I ? .....

QUANTE SONO LE ? .....

BASTANO I CUCCHIAI PER LE COPPE? .....

QUINDI 7 È ..... DI .....

OGNI COPPA HA IL SUO CUCCHIAIO? .....

QUINDI 8 È ..... DI .....

Obiettivo specifico Usare il numero per contare, confrontare e ordinare raggruppamenti di oggetti.
Obiettivo formativo Stabilire una relazione d'ordine tra due numeri.

PRECEDENTE E SUCCESSIVO

1 CERCHIA SULLA LINEA TUTTI I NUMERI CHE VENGONO:

- PRIMA DEL 7

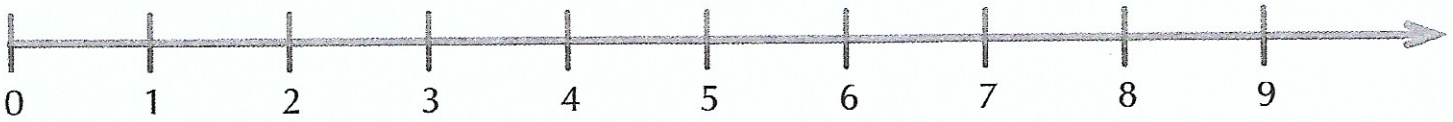

- DOPO IL 2

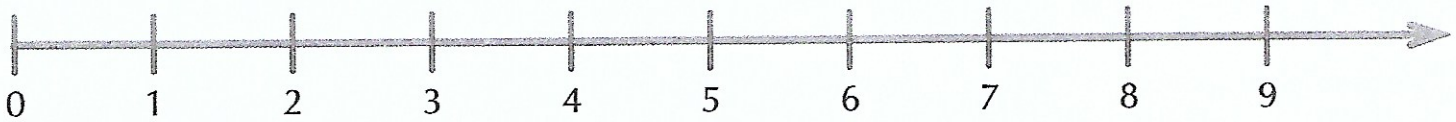

2

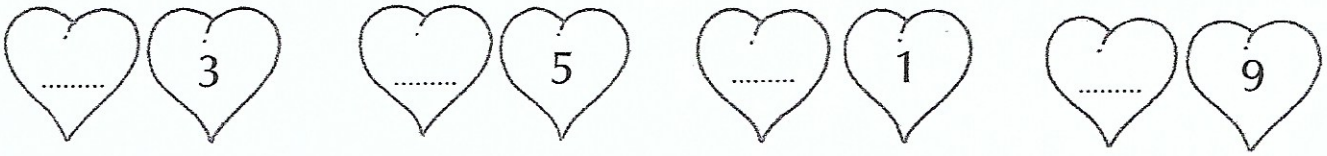

SCRIVI NEI CUORICINI IL NUMERO CHE PRECEDE.

3

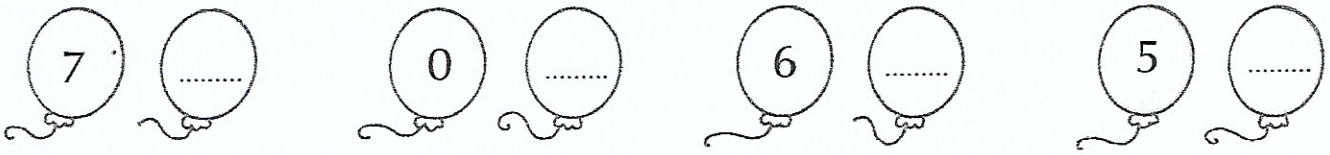

SCRIVI NEI PALLONCINI IL NUMERO CHE SEGUE.

4

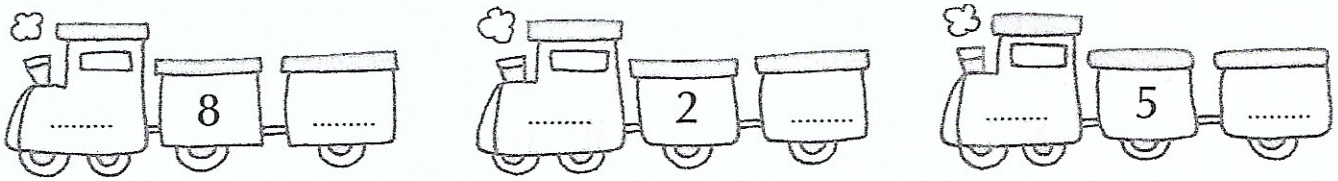

SCRIVI SUI TRENINI IL NUMERO CHE PRECEDE E QUELLO CHE SEGUE.

5

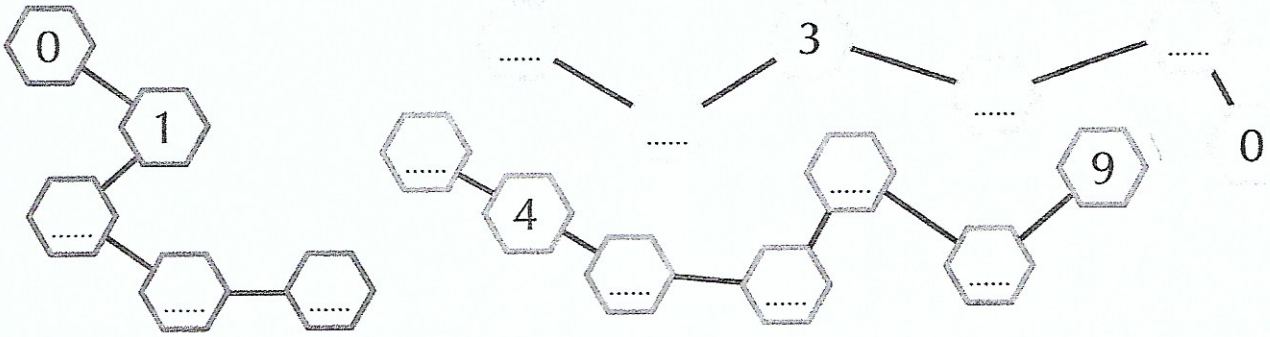

COMPLETA LE SUCCESSIONI DI NUMERI.

UNITÀ 2
L'ordinamento e il confronto dei numeri

Obiettivo specifico Contare sia in senso progressivo sia in senso regressivo.
Obiettivo formativo Individuare il precedente e il successivo di un numero dato.

ATTENZIONE ALLE PAROLE

1 COLORA:

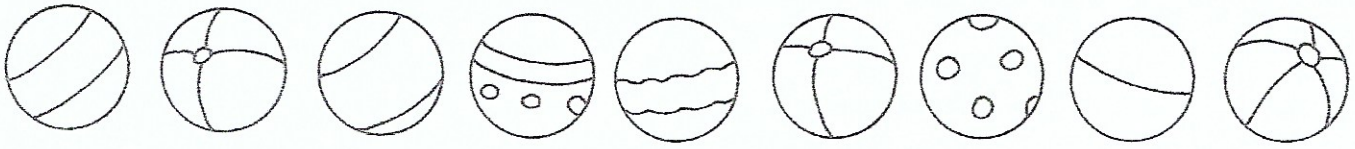

- LA PALLINA NUMERO **5**.

- **5** OMBRELLINI.

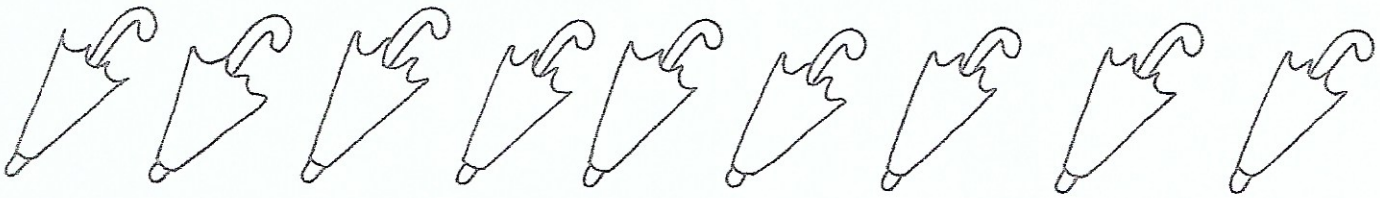

- LA **NONA** CASETTA.

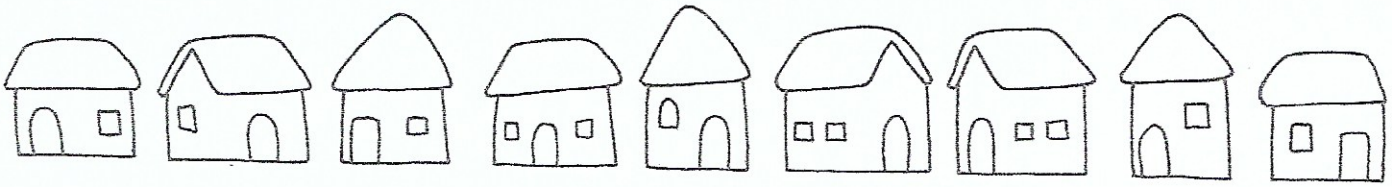

- **7** CIAMBELLE.

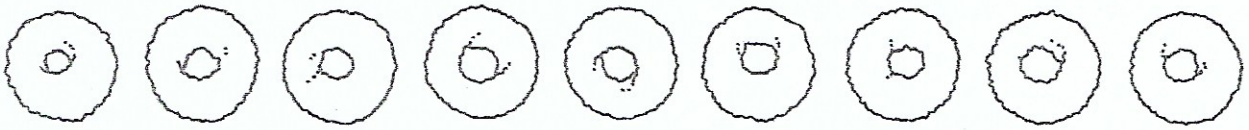

- IL PESCIOLINO NUMERO **8**.

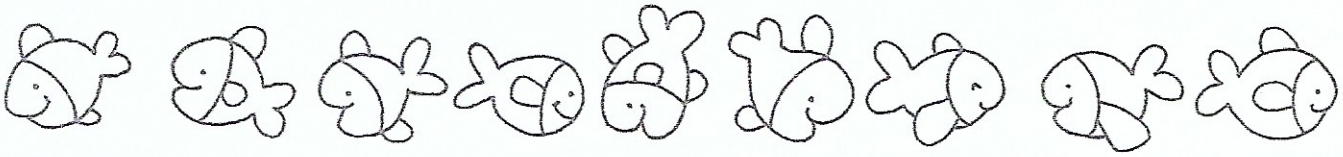

- LA **TERZA** FRAGOLINA.

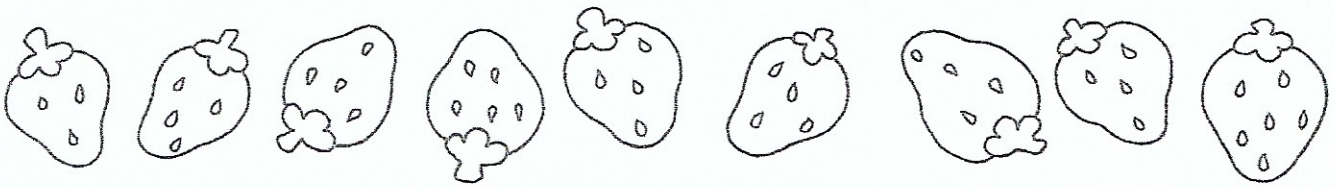

Obiettivo specifico Usare il numero per contare, confrontare e ordinare raggruppamenti di oggetti.
Obiettivo formativo Distinguere tra valore cardinale e valore ordinale.

MACEDONIA DI FRUTTA

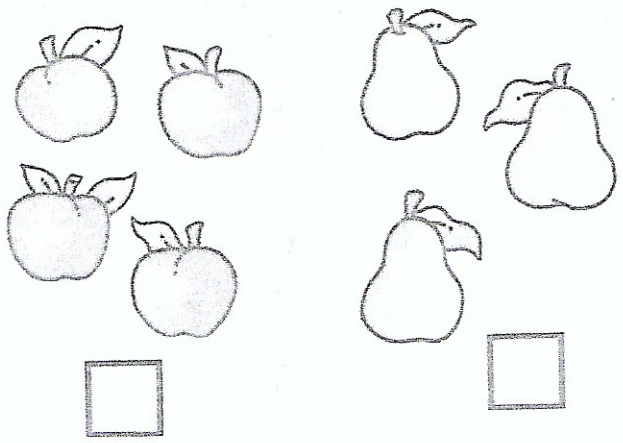

SCRIVI I NUMERI NEI CARTELLINI, POI RISPONDI E COMPLETA.

1 QUANTE SONO LE ? .....

QUANTE SONO LE ? .....

SONO DI PIÙ LE ....., QUINDI 4 È MAGGIORE DI .....

SONO DI MENO LE ....., QUINDI 3 È MINORE DI .....

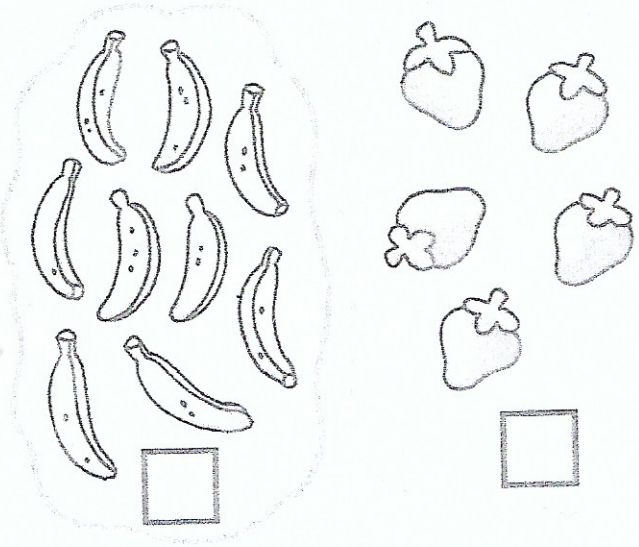

2 QUANTE SONO LE ? .....

QUANTE SONO LE ? .....

SONO DI PIÙ LE ....., QUINDI 9 È MAGGIORE DI .....

SONO DI MENO LE ....., QUINDI 5 È MINORE DI .....

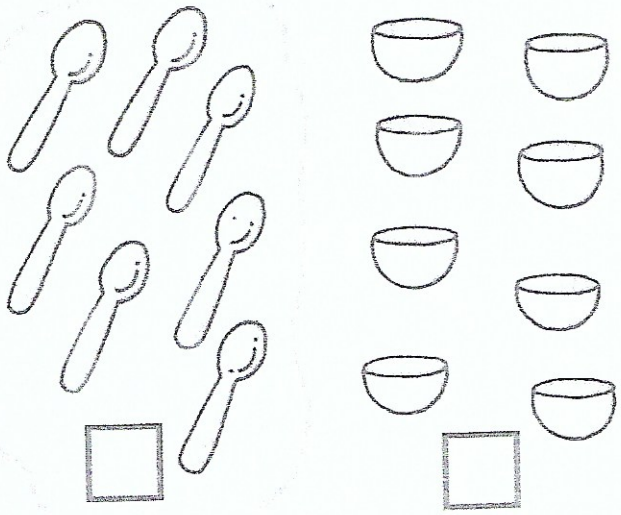

3 QUANTI SONO I ? .....

QUANTE SONO LE ? .....

BASTANO I CUCCHIAI PER LE COPPE? .....

QUINDI 7 È ..... DI .....

OGNI COPPA HA IL SUO CUCCHIAIO? .....

QUINDI 8 È ..... DI .....

Obiettivo specifico Usare il numero per contare, confrontare e ordinare raggruppamenti di oggetti.
Obiettivo formativo Stabilire una relazione d'ordine tra due numeri.

ATTENZIONE ALLE PAROLE

1 COLORA:

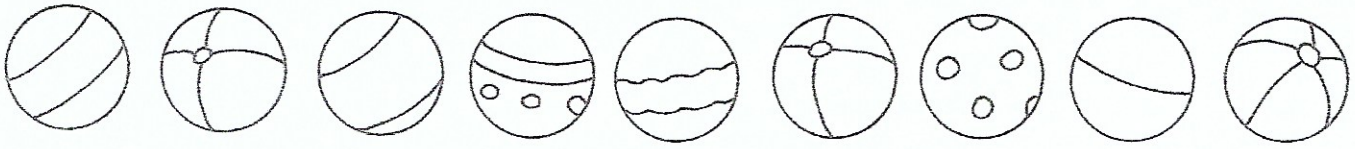

- LA PALLINA NUMERO **5**.

- **5** OMBRELLINI.

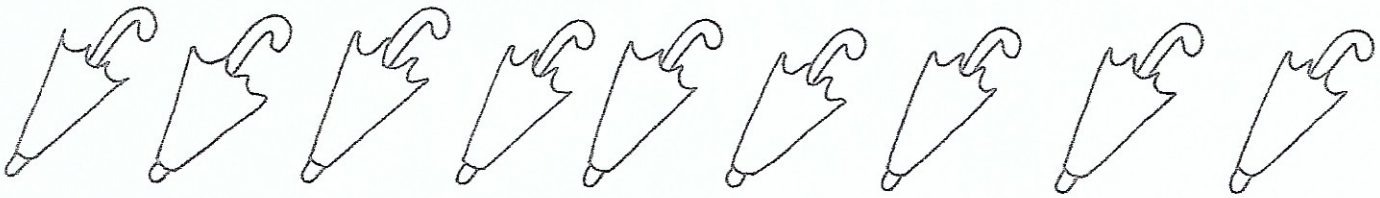

- LA **NONA** CASETTA.

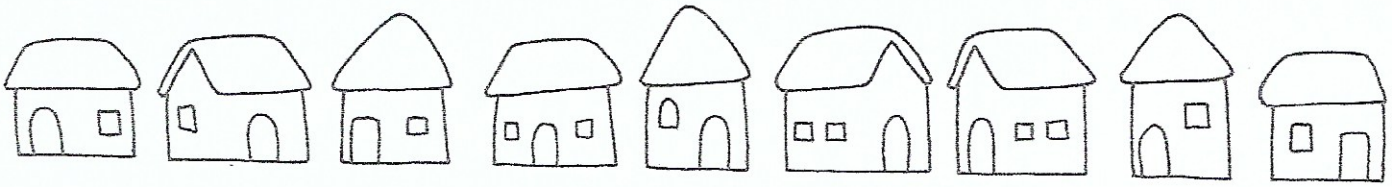

- **7** CIAMBELLE.

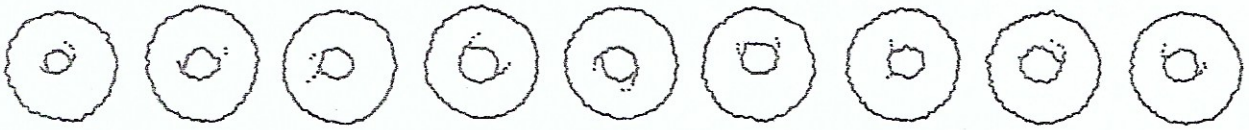

- IL PESCIOLINO NUMERO **8**.

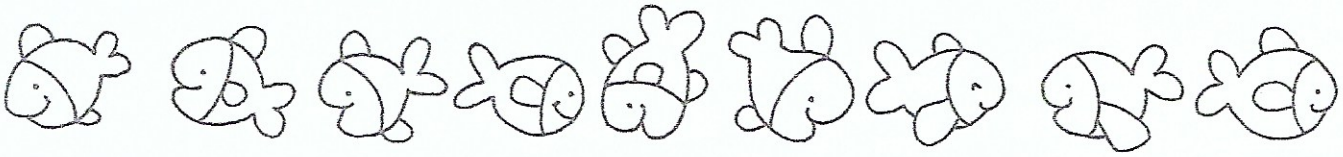

- LA **TERZA** FRAGOLINA.

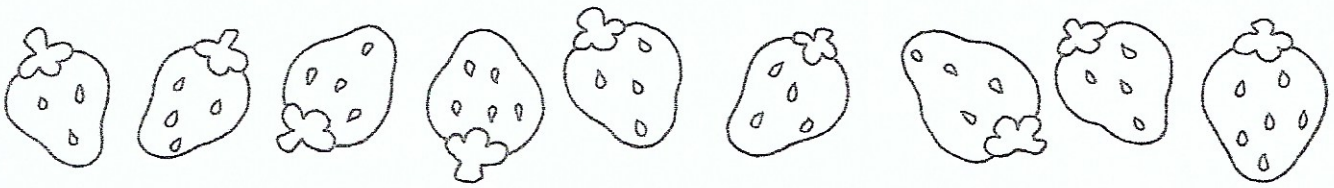

Obiettivo specifico Usare il numero per contare, confrontare e ordinare raggruppamenti di oggetti.
Obiettivo formativo Distinguere tra valore cardinale e valore ordinale.