Livello 1 (★)

Completa in modo che in ogni vaso ci siano 8 fiori.

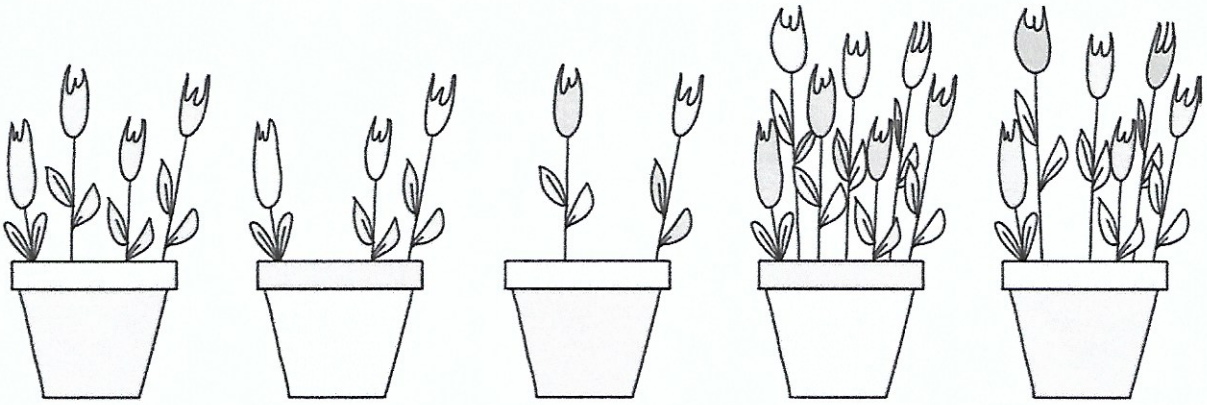

Ogni piatto deve contenere 6 pasticcini. Togli i pasticcini in più.

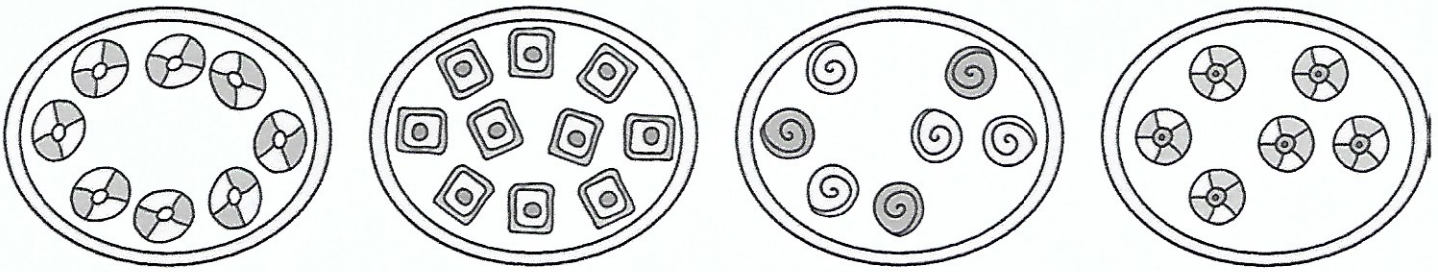

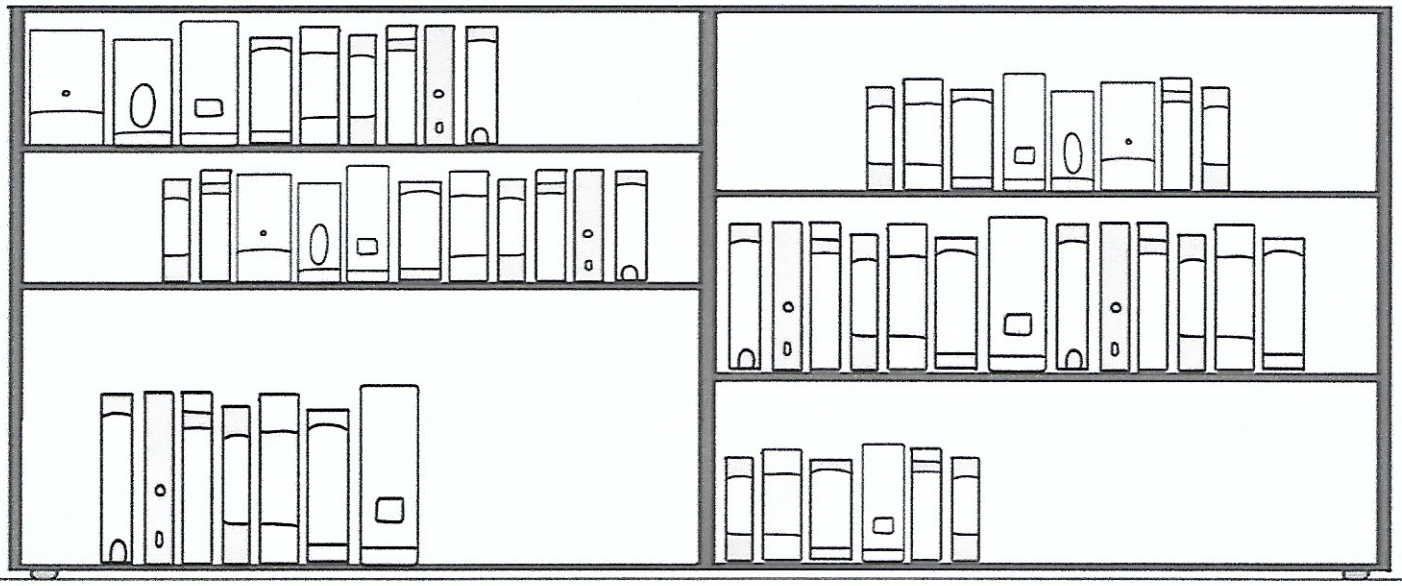

Su ogni ripiano devono esserci 10 libri. Aggiungi i libri in meno e togli i libri in più.

NOME: .....

COGNOME: .....

DATA: .....

Individuare e analizzare situazioni problematiche in diversi ambiti di esperienza e formulare ipotesi di soluzione

© Gruppo Editoriale il capitello

Nome _____

Atlas
www.edatlas.it

RICONOSCERE LE FORME

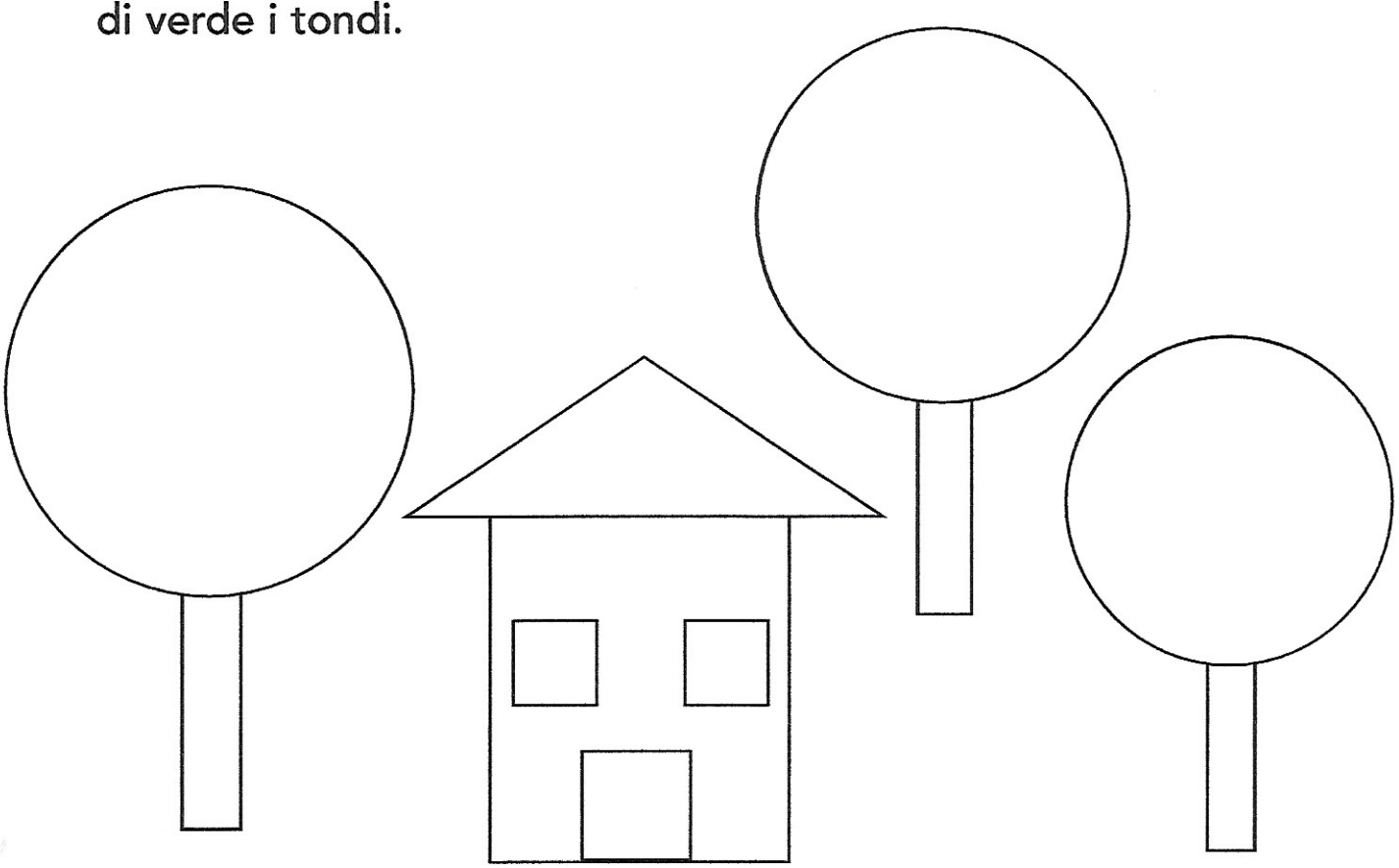

Colora di rosso i triangoli, di marrone i rettangoli, di blu i quadrati, di verde i tondi.

Colora di azzurro i triangoli, di rosso i rettangoli, di giallo i tondi, di arancione i quadrati.

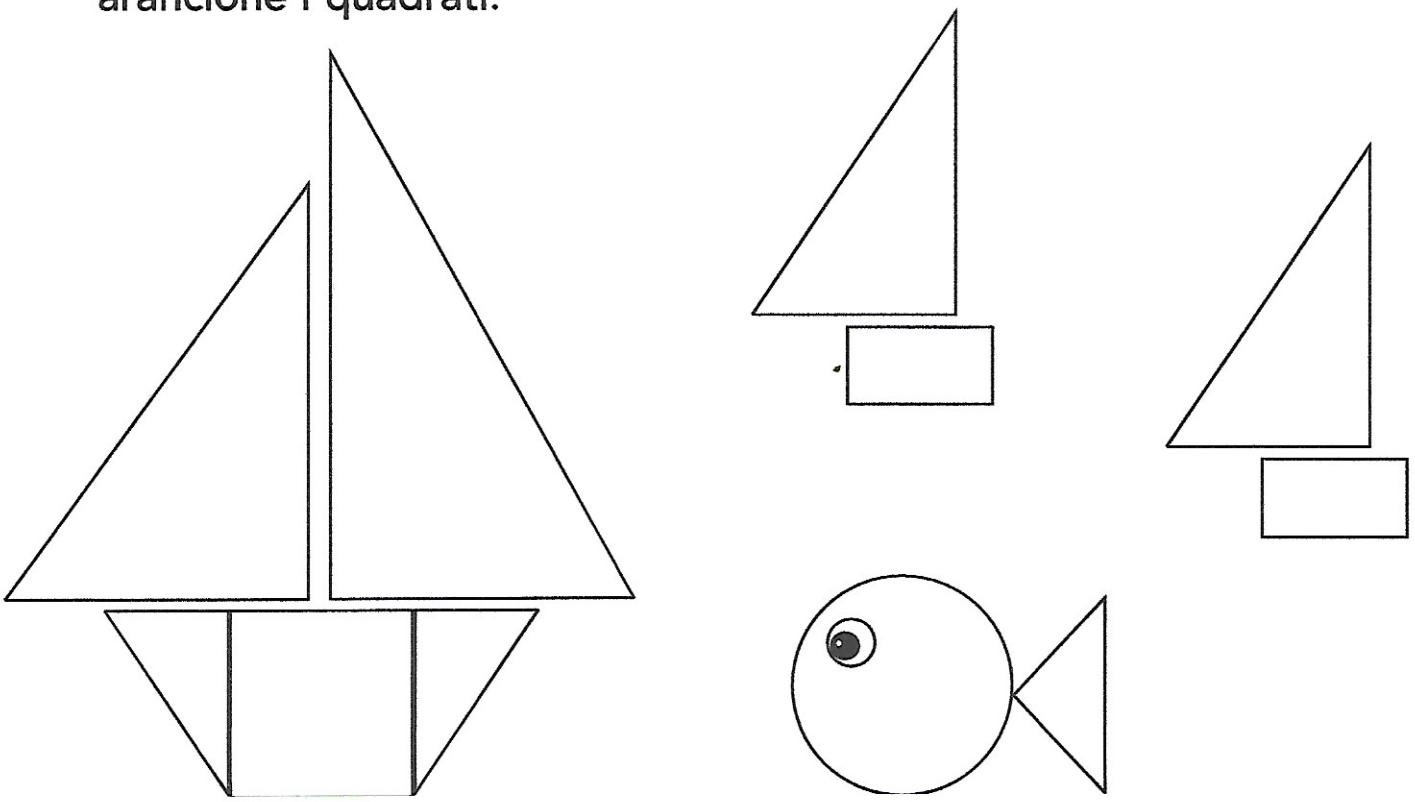

1 Colora con la tinta corrispondente a ogni risultato.

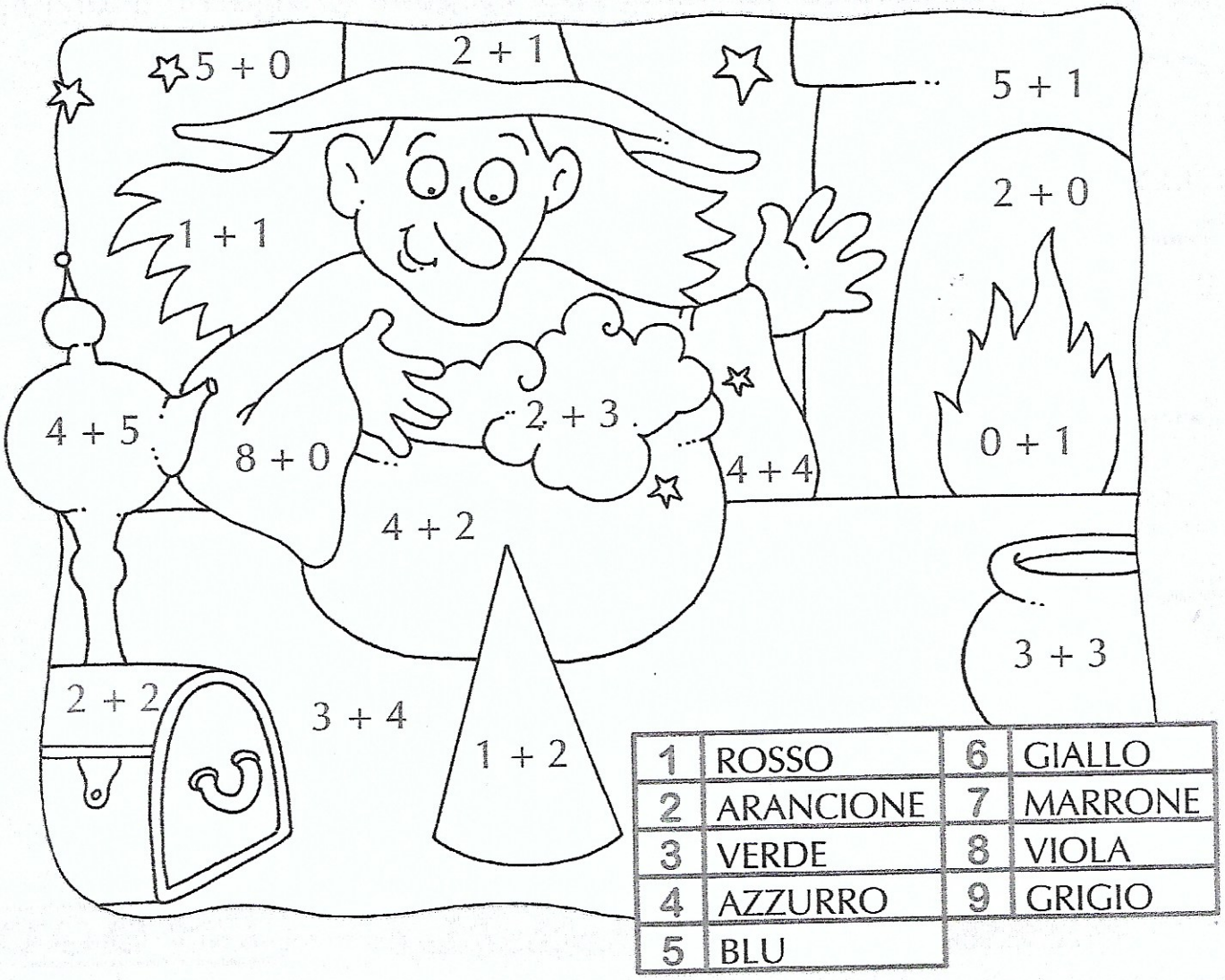

1	ROSSO	6	GIALLO
2	ARANCIONE	7	MARRONE
3	VERDE	8	VIOLA
4	AZZURRO	9	GRIGIO
5	BLU		

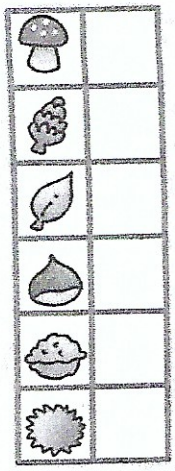

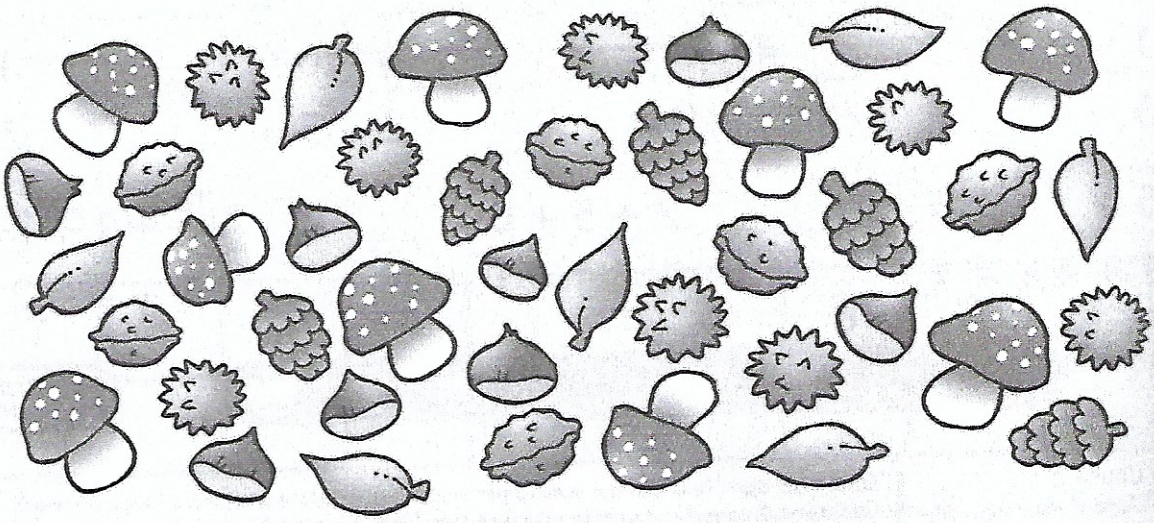

2 Luca e i suoi compagni sono andati nel bosco e hanno raccolto di tutto! Scrivi quante sono le cose sparse qui sotto.

Disegna un fiore al centro.

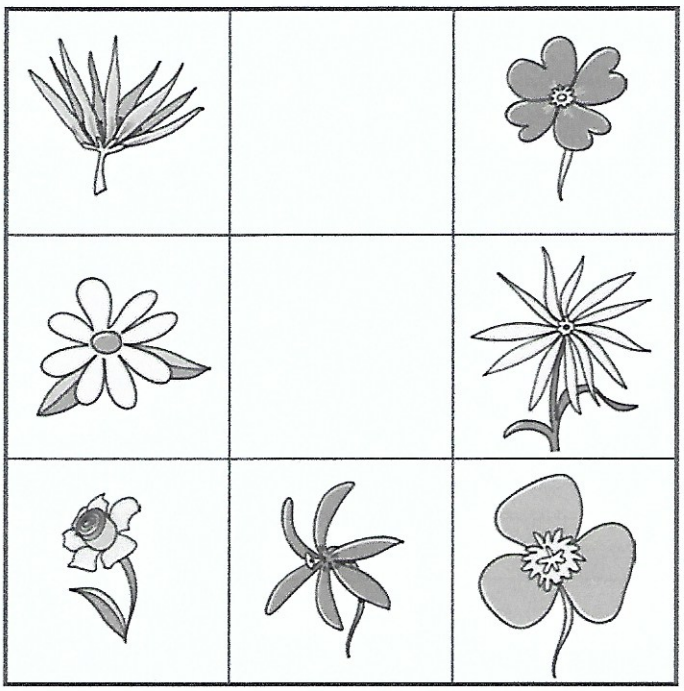

Disegna un fiore in alto al centro.

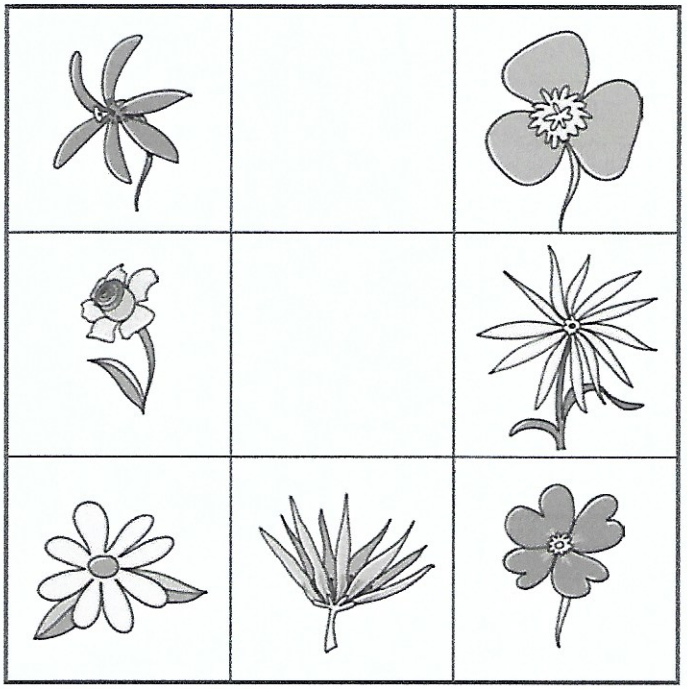

Disegna una foglia in basso al centro.

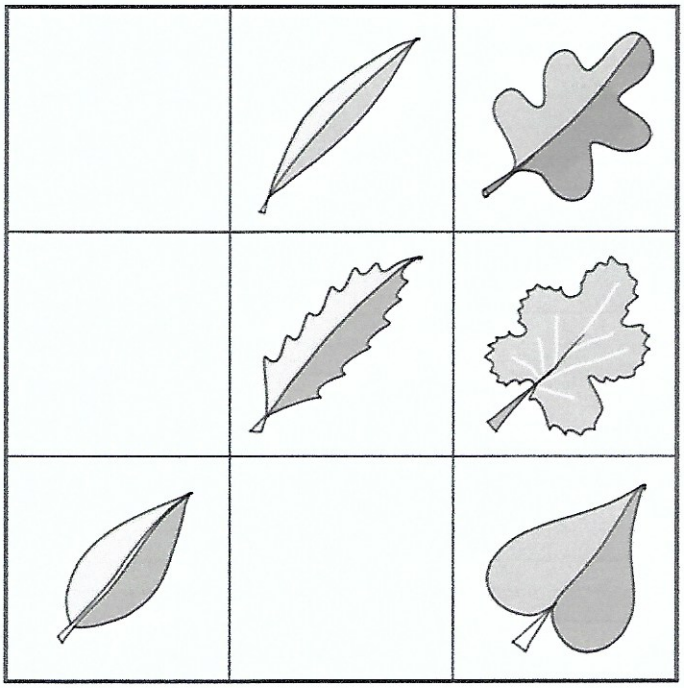

Disegna una foglia in alto a sinistra.

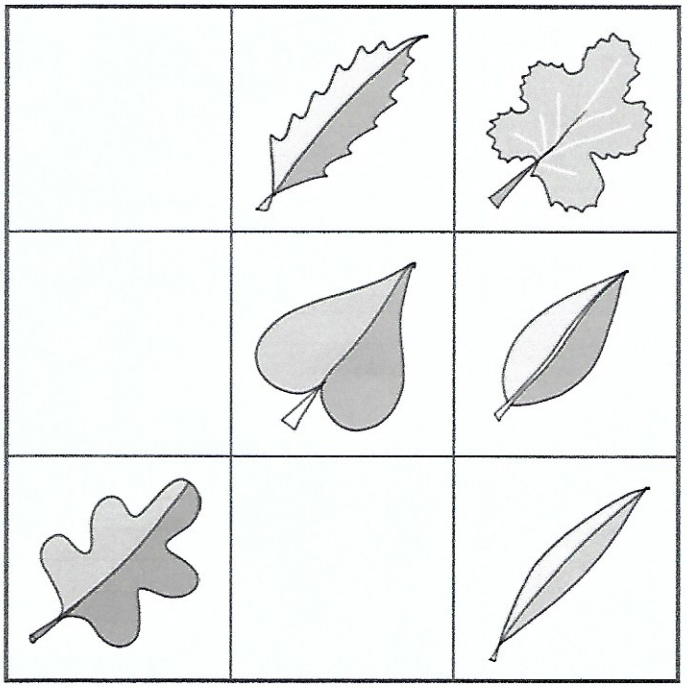

NOME: .....

COGNOME: .....

DATA: .....

Descrivere la posizione di un oggetto in funzione di un punto o di un sistema di riferimento

© Gruppo Editoriale il capitello